Series OSR/1/C

کوڈ نمبر
Code No. 255/1/2

رول نمبر
Roll No. | | | | | | | |

Candidates must write the Code on the title page of the answer-book.

- برائے مہربانی چیک کیجئے کہ اس سوال کے پرچہ میں چھپے ہوئے صفحات 7 + دو نقشے ہیں۔
- سوال کے پرچہ کے داہنی طرف کوڈ نمبر لکھا ہوا ہے جو طلباء کو اپنی جواب کی کاپی کے اوپر لکھنا ہے۔
- برائے مہربانی چیک کیجئے کہ سوال کے پرچہ میں 26 سوال ہیں۔
- برائے مہربانی سوال کا جواب لکھنے سے پہلے سوال کا سیریل نمبر ضرور لکھیں۔
- سوال کا پرچہ پڑھنے کے لئے 15 منٹ کا وقت دیا گیا ہے۔ سوال کے پرچہ کو صبح 10.15 منٹ پر تقسیم کیا جائے گا۔ 10.15 منٹ سے 10.30 منٹ تک طلباء صرف پرچہ پڑھیں گے اور اس وقفے کے دوران وہ جواب کی کاپی پر کچھ نہیں لکھیں گے۔

- Please check that this question paper contains **7** printed pages **+ 2** Maps.
- Code number given on the right hand side of the question paper should be written on the title page of the answer-book by the candidate.
- Please check that this question paper contains **26** questions.
- **Please write down the Serial Number of the question before attempting it.**
- 15 minutes time has been allotted to read this question paper. The question paper will be distributed at 10.15 a.m. From 10.15 a.m. to 10.30 a.m., the students will read the question paper only and will not write any answer on the answer-book during this period.

جغرافیہ (علم الارض)

GEOGRAPHY (Theory)

(Urdu Version)

مقرّرہ وقت : 3 ، گھنٹہ

کُل نمبر : 70

Time allowed : 3 hours

Maximum Marks : 70

عام ہدایات :

(i) اِس پرچہ میں کُل 26 سوال ہیں۔

(ii) یہ سبھی سوال لازمی قِسم کے ہیں۔

(iii) ہر سوال کے لیئے مخصوص نمبر اُسکے سامنے درج ہیں۔

(iv) سِلسِلہ نمبر 1 سے 10 تک کے سوال بہت چھوٹے جوابوں والے ہیں۔ اِن میں سے ہر سوال 1 نمبر کا ہے۔ اسکا جواب 20 الفاظ فی سوال تک ہوسکتا ہے۔

(v) سِلسِلہ نمبر 11 تا 20 تک کے سوال بھی چھوٹے جوابوں والے ہیں۔ اِن میں سے ہر سوال 3 نمبروں کا ہے۔ سوال نمبر 20 قدر انحصاری ہے۔ فی سوال جواب 80 الفاظ تک ہوسکتا ہے۔

(vi) سِلسِلہ نمبر 21 سے 25 تک کے سوال لمبے جوابوں والے ہیں جو فی سوال 150 الفاظ سے لمبے نہیں ہونگے۔ اِن میں سے ہر سوال 5 نمبروں کا ہے۔

(vii) سِلسِلہ نمبر 26 کا سوال نقشوں پر بجھائی گئی جغرافیائی خصوصیات کی پہچان، وقوع اور نام زدگی پر منحصر ہے۔

(viii) دُنیا اور ہندستان کے خاکے جو آپ کو پرچہ کے ساتھ حاصل کیئے گئے ہیں، انہیں جواب کاپی کے ساتھ جوڑکر واپس لوٹانا لازمی ہے۔

(ix) نقشوں کے خاکے بنانے کے لیئے سٹینسلوں کے استعمال کی اجازت ہے۔

1. کس وجہ سے بہت حد تک پانی کا معیار گھٹ گیا ہے ؟ 1

2. ہمارے ملک کے لئے بذریعہ سٹیلائٹ بات چیت کرنا بہت لازمی ہو جانے کی کوئی دو وجوہات لکھیں ۔ $1 = \frac{1}{2}+\frac{1}{2}$

3. شیر شاہ سوری نے دریائے سندھ کی وادی سے بنگال میں سونار وادی تک ایک شاہی سڑک کیوں بنوائی ؟ 1

4. ہندوستان میں شہر کاری کے لیول کو کیسے ماپا جاتا ہے ؟ 1

5. صحت دار زندگی کی دو علامتیں کیا ہیں ؟ $1 = \frac{1}{2}+\frac{1}{2}$

6. راجستھان کے کچھ علاقوں میں آبادی کی بڑی کثافت کیوں ہے ؟ 1

7. ڈاکٹری سیاحت کیا ہوتی ہے ؟ 1

8. ترقی یافتہ معیشت میں کس قسم کے کاموں میں کام کرنے والوں کی اکثریت کو روزگار حاصل ہو جاتا ہے ؟ 1

9. عورتوں کو مردوں پر حیاتیاتی فوقیت کیوں ہے ؟ 1

10. سب سے زیادہ آبادی والا براعظم کونسا ہے ؟ 1

11. اصطلاح انسانی جغرافیہ کی تعریف لکھیے ۔ انسانی جغرافیہ کے کوئی چار طبقے لکھیے ۔
3=2+1

12۔ انسانی ترقی کا تصوّر کس سے شروع ہُوا تھا۔ اُس کے اِس تصوّر کو واضح کیجئے۔ 3=2+1

13۔ کِسی صنعت کے سائز کا فیصلہ کرنے والے عاملوں کو بیان کیجئے۔ 3=1×3

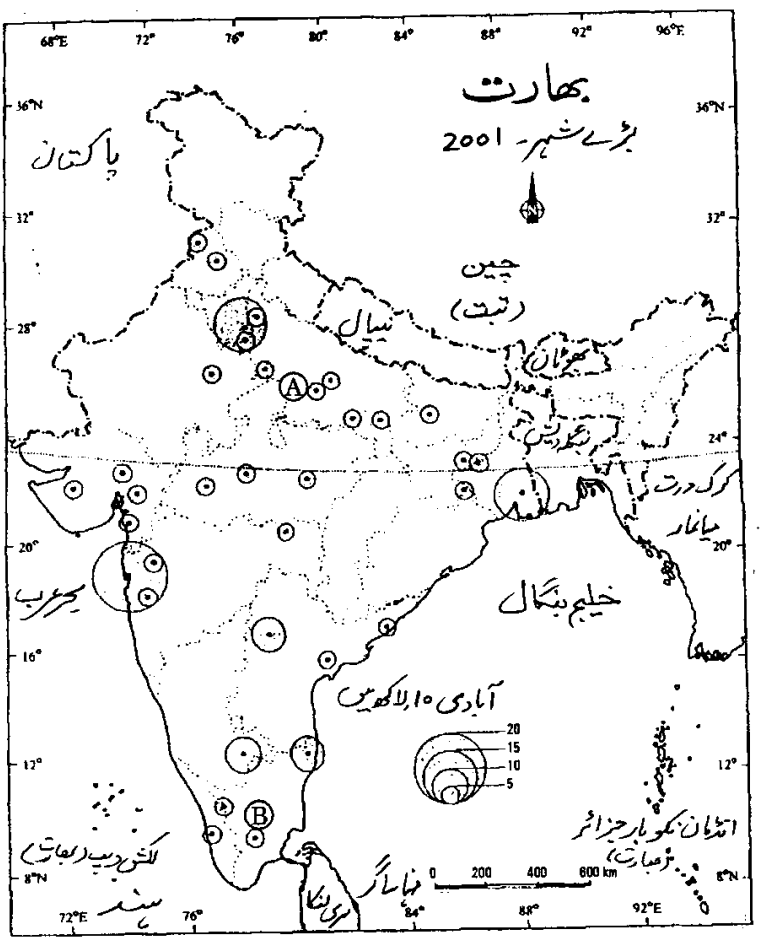

14۔ دیئے گئے ہندوستان کے خاکہ کا جو 2001 میں ملک کے بڑے (Metropolitan) شہروں کو دکھاتا ہے، کا غور سے مطالعہ کر آگے پوچھے گئے سوالوں کے جواب لکھیے۔

3=1+1+1

(14.1) Ⓐ اور Ⓑ سے نشان زد بڑے شہروں کی پہچان کیجئے اور اُن کے نام لکھیے۔

(14.2) شمالی ہندوستان کے ان دو صوبوں کے نام لکھیں جن میں کوئی بڑا شہر نہیں ہے۔

(14.3) بڑا شہر مد کی تعریف کیجئے۔

نوٹ : مندرجہ ذیل سوال، سوال نمبر 14 کے عوض میں صرف نابینا طلباء کے لیے۔

میٹروپالیٹن شہر کی تعریف لکھیے۔ پنجاب کے دو میٹروپالیٹن شہروں کے نام لکھیے۔ 3=2+1

15. پہاڑی علاقوں کی ترقی کے پروگرام کی کوئی تین خاصیتیں بیان کیجئے۔ 3=1×3

16. دھاتی معدنیات کیا ہوتی ہیں ؟ اِن کی کوئی دو خاصیتیں بیان کیجئے۔ 3=2+1

17. وقت اور جگہ کے لحاظ سے آبادی کی دوبارہ تقسیم کے لیے ہجرت ایک شمولی حصّہ اور بہت ضروری عامل رہا ہے۔ اِس بیان کو کوئی تین واجب مثالیں دے کر ثابت کیجئے۔ 3=1×3

18. ہندوستان میں صنعتیں کِس طرح پانی کو گندا کرتی ہیں ؟ تین مثالوں کے ساتھ سمجھائیے۔ 3=1×3

19. ہندوستان میں دن بہ دن قابل کاشت زمین کا رقبہ کم کیوں ہوتا جا رہا ہے؟ کوئی تین وجوہات کے ساتھ اس کی وضاحت کیجئے۔ 3=1×3

20۔ اِس لیئے کہ ہماری حالیہ اور مستقبل کی آبادی کے لیئے قابلِ استعمال پانی کی کافی مقدار حاصل ہو ہمارے پانی کے وسیلوں کے بچاؤ اور انتظام کے لیئے کن انسانی قدروں کی ضرورت ہے۔ اپنے الفاظ میں سمجھائیے۔ 3

21۔ خانہ بدوشی پشو پالن مد کی تعریف لکھیئے۔ اِس کی کوئی چار خصوصیات سمجھائیے۔ 5=4+1

22۔ برِّاعظم کے آر پار ریلوے کی تعریف لکھیئے۔ انہیں کیوں بنایا گیا ہے؟ کینیڈا کے آر پار کی ریلوے کی کوئی تین خوبیاں بیان کیجئے۔ 5=3+1+1

23۔ بین الاقوامی تجارت کیوں ہوتی ہے؟ سمجھائیے۔ کوئی پانچ وجوہات۔ 5=1×5

24۔ "ہندوستان کی برآمدوں کی ساخت کا نقشہ سال بہ سال بدلتا رہا ہے۔" اِس بیان کی کسی پانچ موزوں مثالوں کے ساتھ تصدیق کیجئے۔ 5=1×5

25۔ دیہاتی بستیاں زمین سے بہت نزدیکی اور سیدھا رشتہ رکھتی ہیں۔ اِس بیان کی کوئی پانچ موزوں دلیلوں کے ساتھ تصدیق کیجئے۔ 5=1×5

---

26. (26.1) دیئے گئے دنیا کے خاکہ (ص۹) پر مندرجہ ذیل چار باتیں A، B، C اور D دکھائی گئی ہیں۔ 2=½×4

A۔ افریقہ میں سب سے زیادہ آبادی رکھنے والا ملک۔

B۔ 2003 میں سب سے زیادہ انسانی ترقی کا انڈیکس رکھنے والا ملک۔

C۔ برِّاعظم آسٹریلیا کے آر پار کی ریلوے لائن کا آخری اسٹیشن۔

D۔ ایک بڑی سمندری بندرگاہ۔

اِن کی پہچان کرو اور ہر ایک کا صحیح نام اُس کے نزدیک نقشہ میں لگے خط پر لکھیں۔

(26.2) دیئے گئے ہندوستان کے خاکہ (صلا) پر مندرجہ ذیل کی جگہ کو پہچانو اور اُن کے صحیح نام حاصل کئے گئے خطوں پر لکھو۔

(i) 2001 میں کم ترین آبادی رکھنے والا صوبہ۔

(ii) ساحل پر واقع مہاراشٹر کا میٹروپالی ٹن شہر۔

(iii) چھتیس گڑھ میں فولاد کا پلانٹ 3=1×3

نوٹ! مندرجہ ذیل سوال، سوال نمبر 26 کے عوض صرف نابینا طلباء کے لیئے۔

(26.1)۔ افریقہ میں سب سے زیادہ آبادی رکھنے والا ملک کونسا ہے۔

(26.2)۔ 2003 میں انسانی ترقی کے انڈیکس کی سب سے زیادہ قدر رکھنے والے ملک کا نام لکھیں۔

(26.3)۔ آسٹریلیا کی ملک پار ریلوے لائن کے ایک آخری اسٹیشن کا نام لکھیں۔

(26.4)۔ 2001 میں ہندوستان میں سب سے کم آبادی والے صوبہ کا نام لکھیں۔

(26.5)۔ چھتیس گڑھ میں واقع لوہے اور فولاد کے پلانٹ کا نام لکھیں۔ 5=1×5

سوال نمبر 26 کے لیے

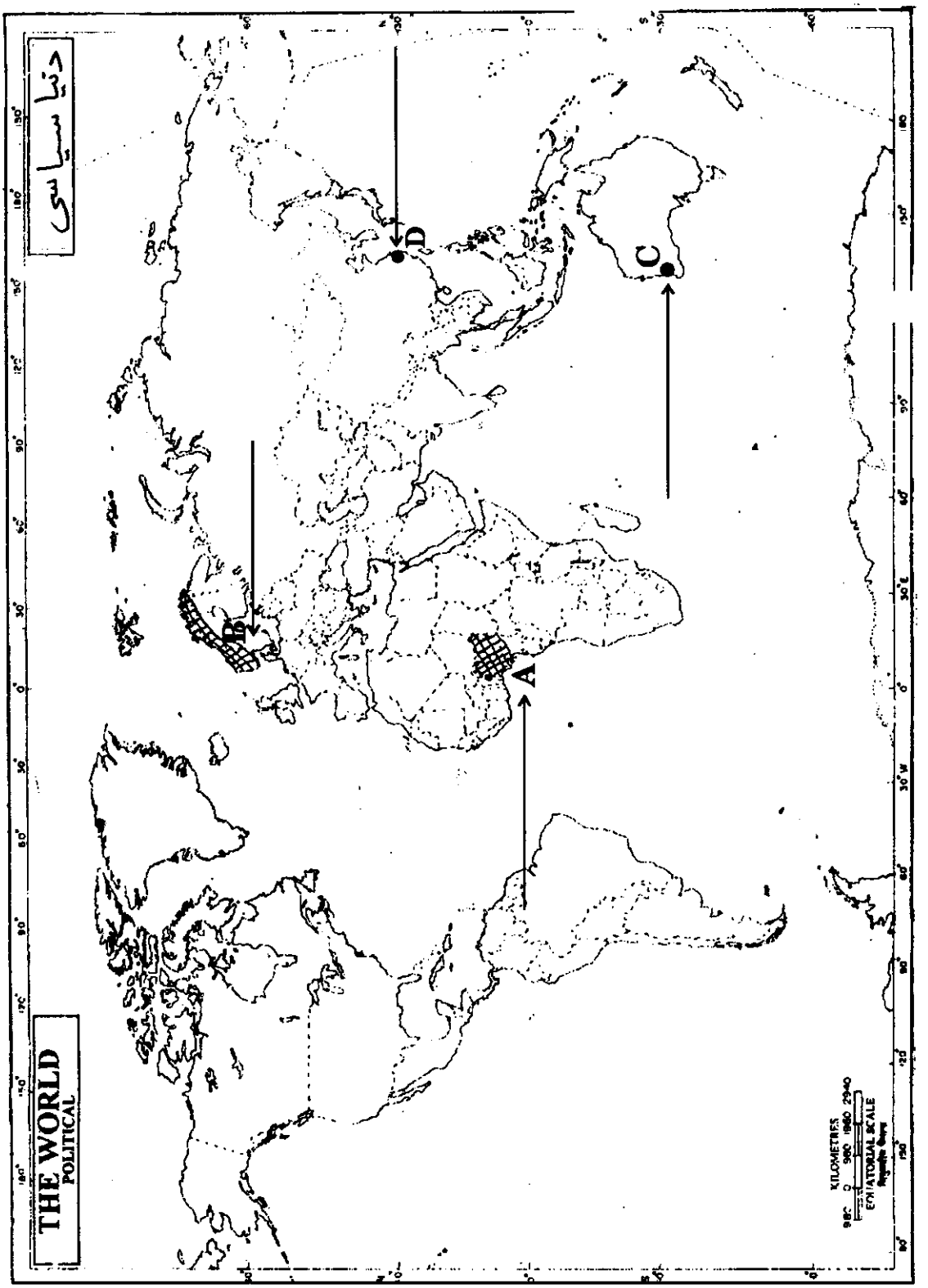

سوال 26.2

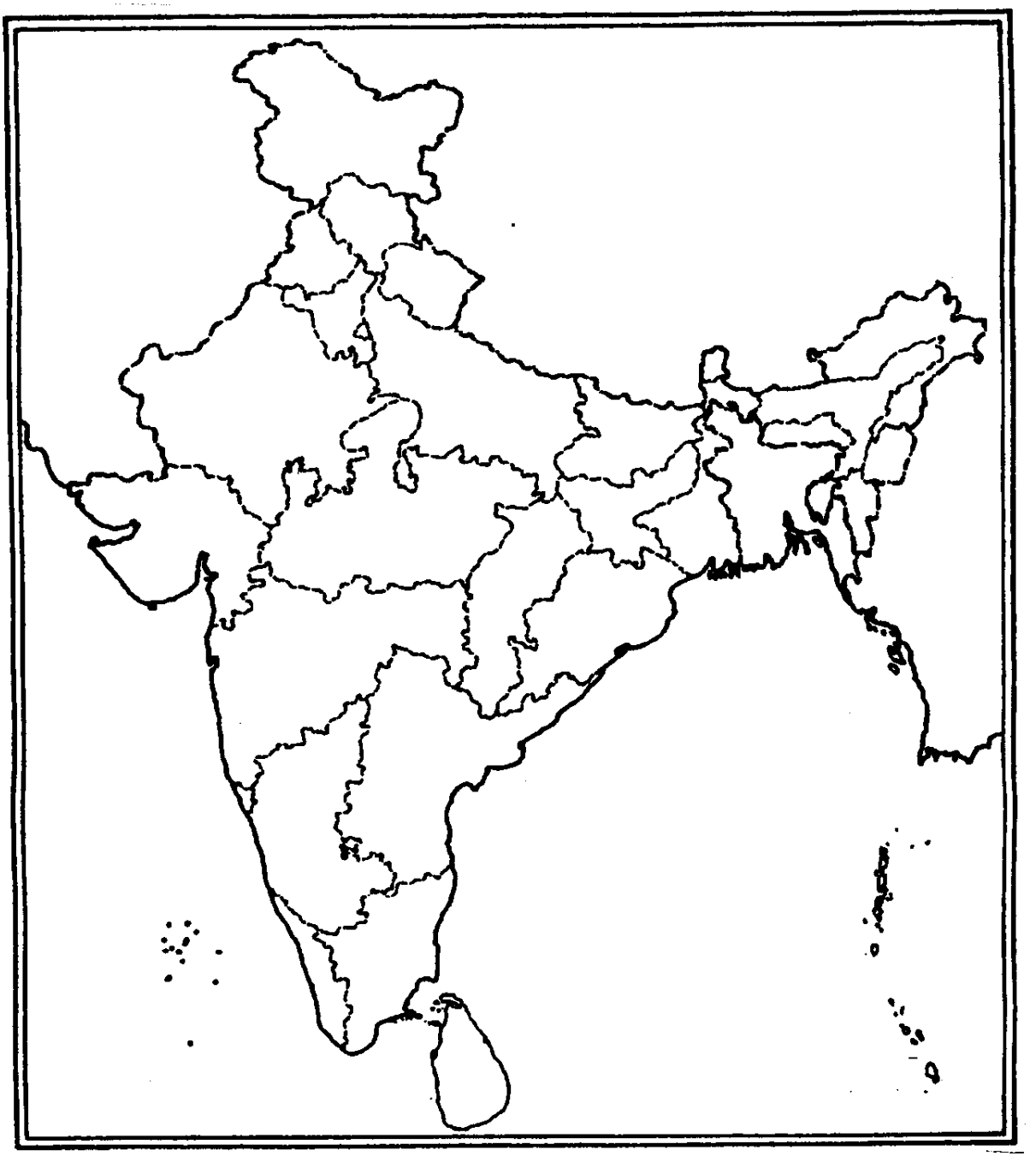

کے لیے

بھارت کا سیاسی خاکہ